BİRER RİTMİK SAYMA

☞ Tabloda verilemeyen sayıları bulunuz. Sembollerin yerine gelmesi gereken sayıları bulup yazınız.

1	2	3	4		6	7	8	9	10
11		13	14	15	16		18	19	20
21	22	23	24	25	26	27	28	29	30
31	32		34	35	36	37	38	39	
41	42	43	44	45	46	47		49	50
51	52	53	54	55		57	58	59	60
61	62	63		65	66	67	68	69	70
71	72		74	75	76	77	78	79	80
	82	83	84	85	86	87		89	90
91	92	93	94	95	96		98	99	100

.....	.....	.....
.....	.....	.....
.....	.....	.....
.....	.....	.....

RİTMİK SAYMA ALIŞTIRMALARI

Aşağıdakidaki alanlara birerli, ikişerli, beşerli ve onarlı ritmik sayma yapıp yazınız.

1	11	21	31	41	2	5	10
2					4	10	20
10				50			