Konu: Toplama İşlemi Adım-Soyadım: .....

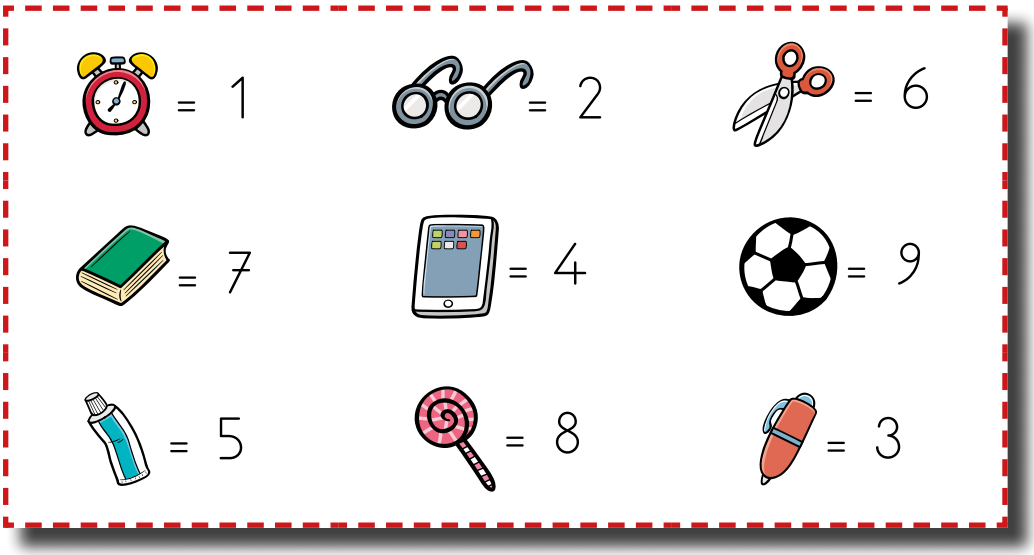

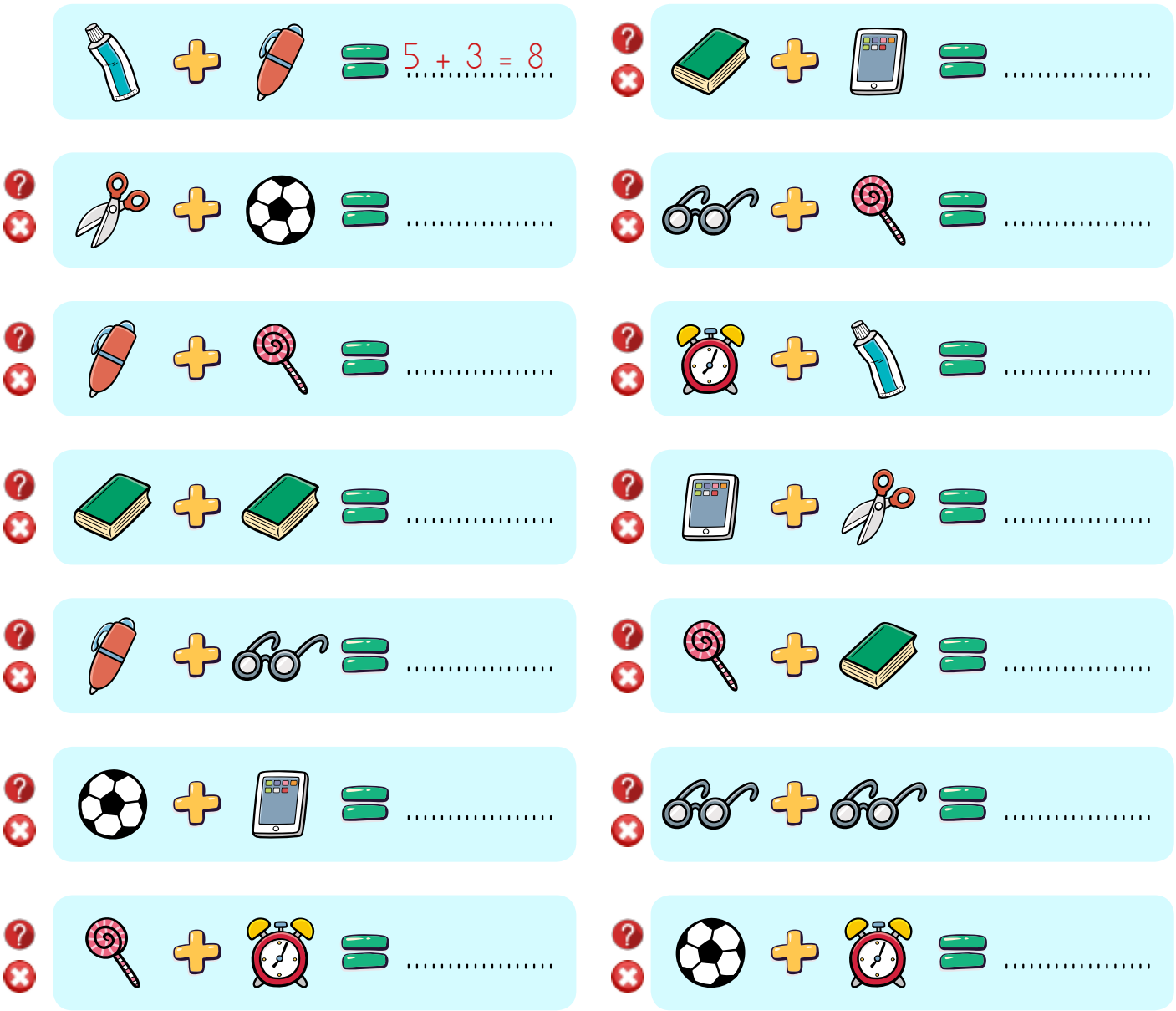

☞ Aşağıdaki görseller sayıları ifade etmektedir. Görselleri kullanarak işlemleri örnekteki gibi yapalım.