Gruplama Etkinliği

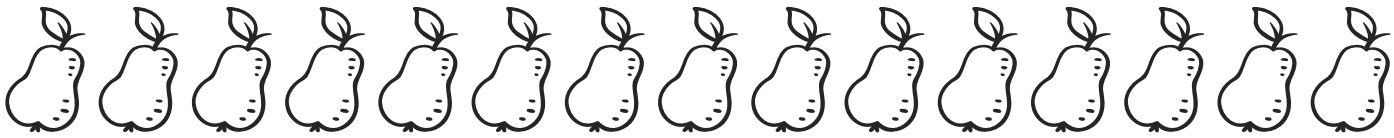

15 armudu 5 çocuk eşit olarak paylaşıyorlar. Her çocuk kaç armut alır? Oklarla gösteriniz.

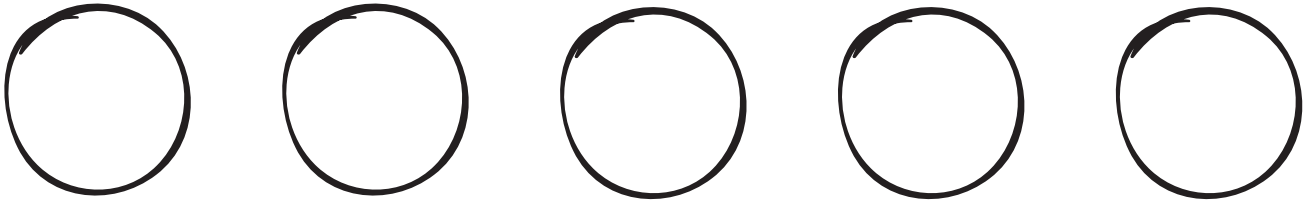

Her çocuğa ..... tane armut düşer.

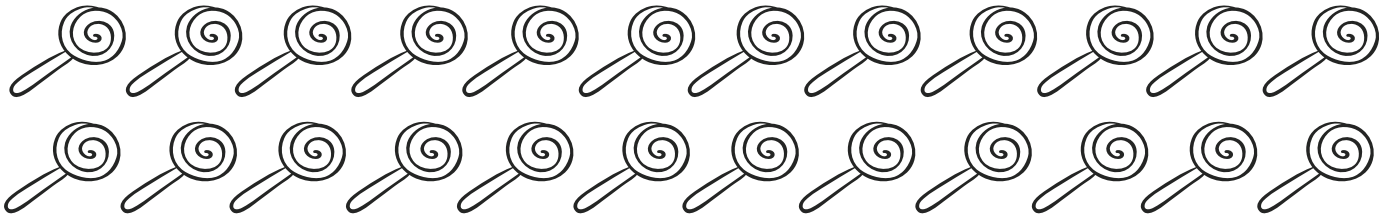

24 şekeri 4 çocuk eşit olarak paylaşıyorlar. Her çocuk kaç şeker alır? Oklarla gösteriniz.

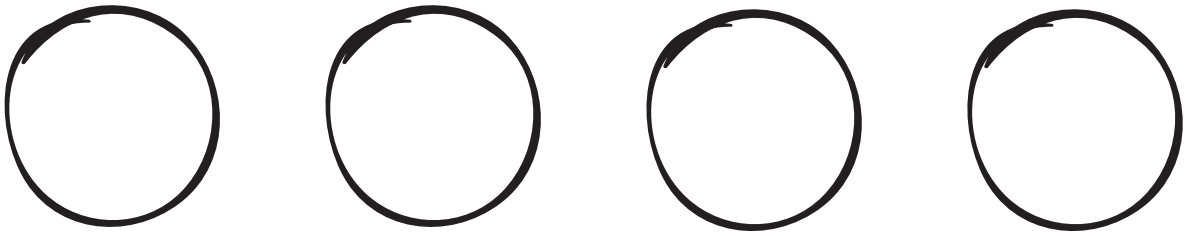

Her çocuğa ..... tane şeker düşer.

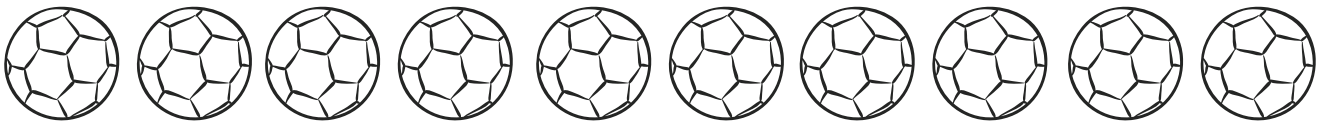

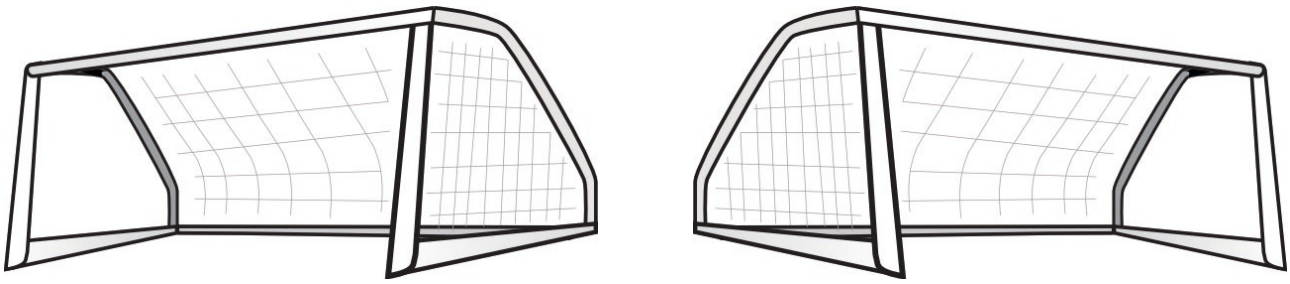

10 futbol topunu 2 kaleye eşit olarak gol atmak istiyouz . Her kaleye kaç gol atarız? Oklarla gösteriniz.

Her kaleye ..... tane gol atarız.

ilkokul1.com