GEOMETRİK CİSİMLERİN YÜZLERİ

● Tabloda verilen cisimlerin yüzlerini oluşturan düzlemsel şekilleri çiziniz. Cisimlerin kaç yüzü olduğunu yazınız.

Geometrik Cisim	Cismin Yüzeyini Oluşturan Şekiller	Yüzey Sayısı
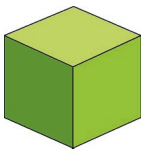	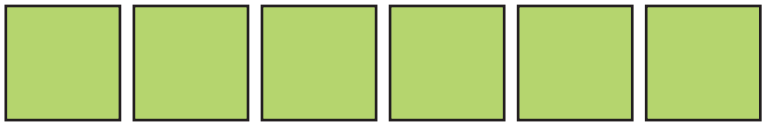	6
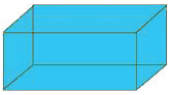		
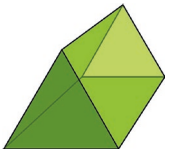		
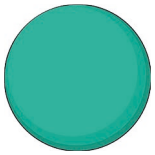		
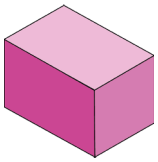		
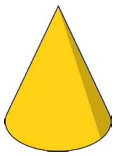		
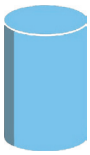		

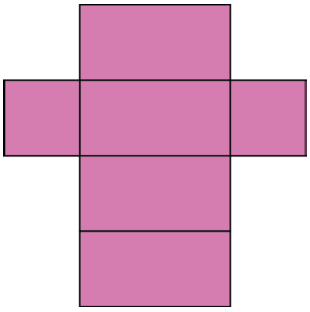

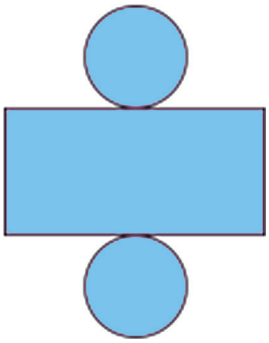

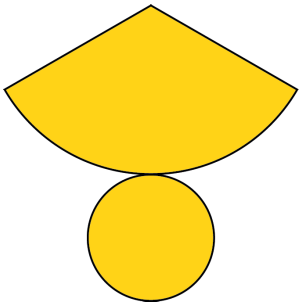

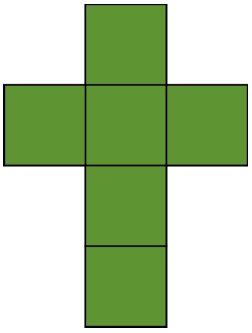

● Açınımları verilen geometrik cisimlerin adlarını yazınız.

_____ _____ _____ _____